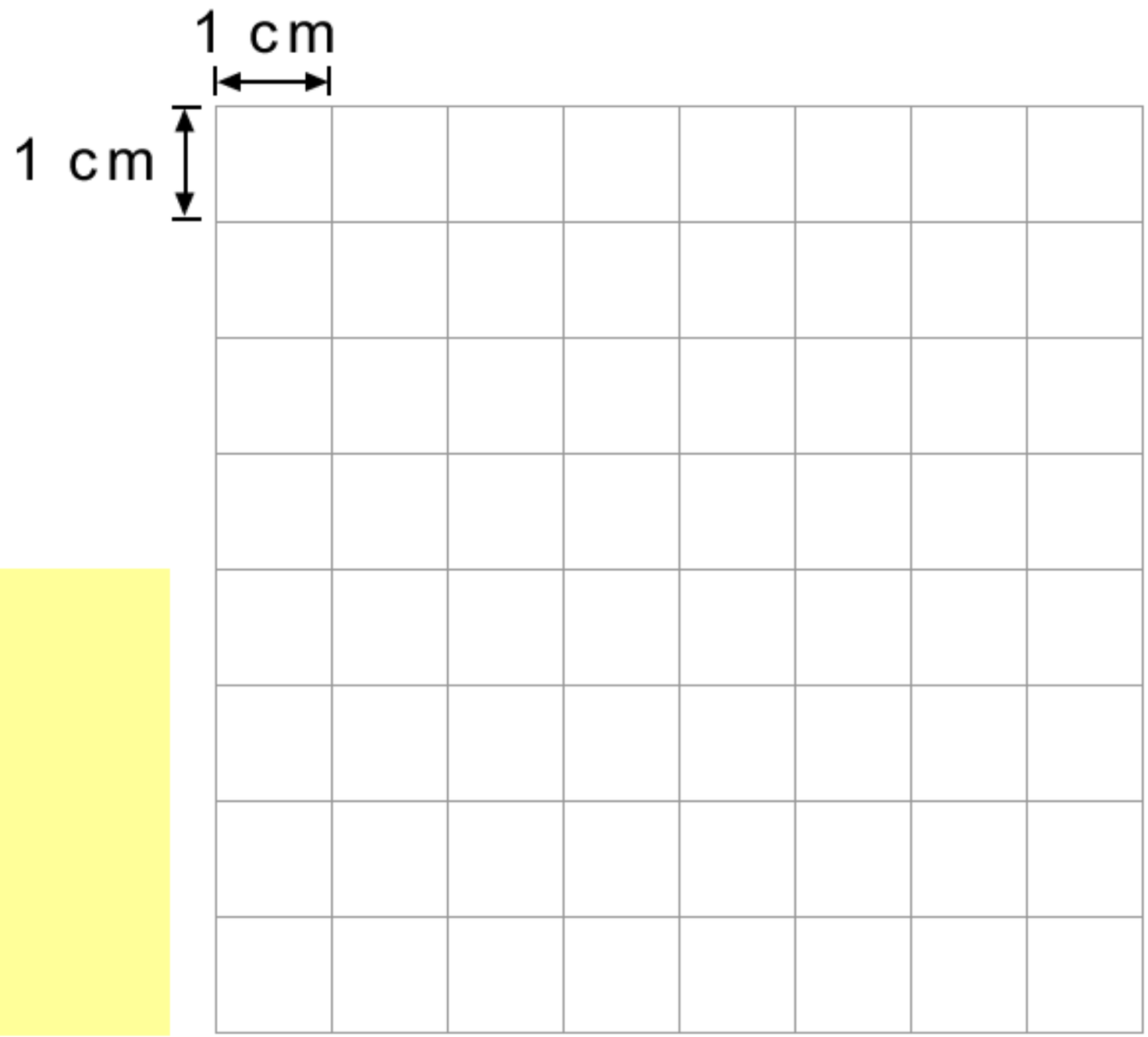

在方格紙上畫出一個邊長 6 厘米的正方形，然後計算它的周界。

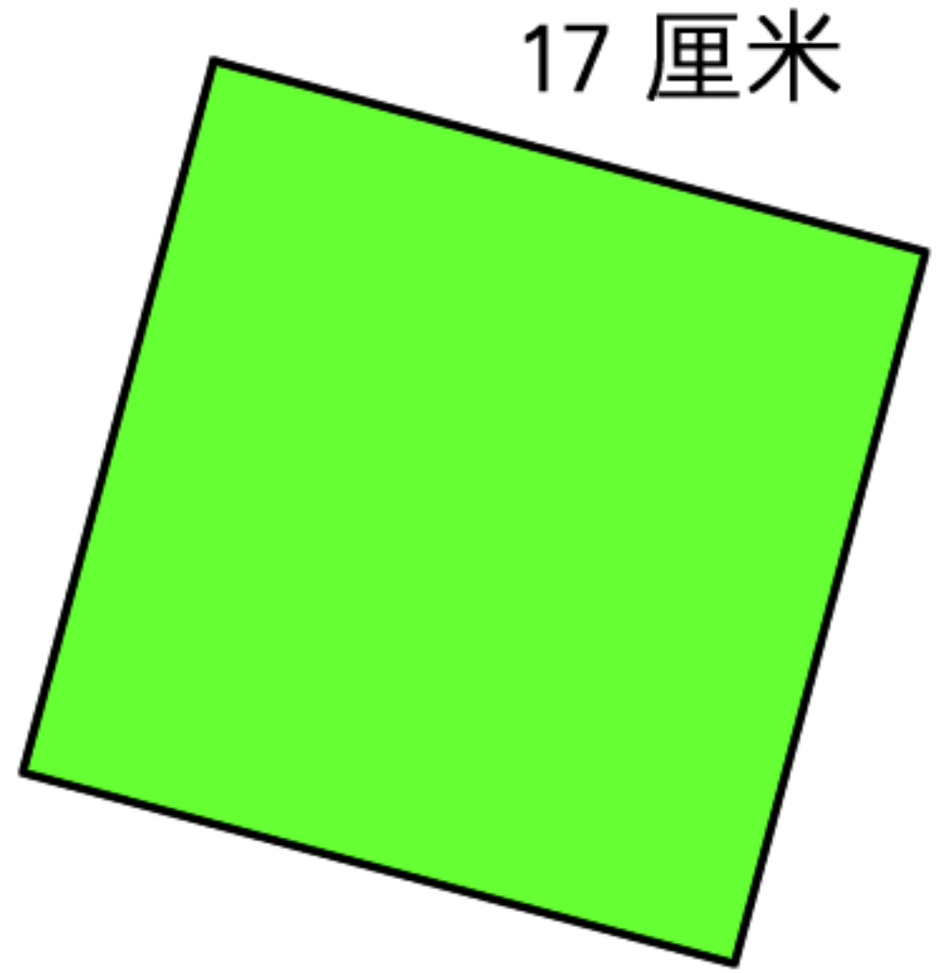

它的周界是：

這個正方形的周界是：

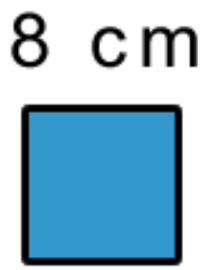

用 16 個邊長 8 厘米的正方形拼砌一個較大的正方形，拼成的正方形的周界是多少厘米？

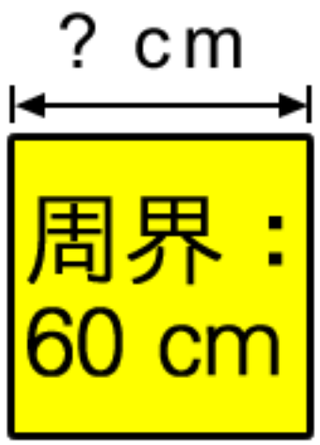

一個周界是 60 厘米的正方形，它的邊長是多少厘米？

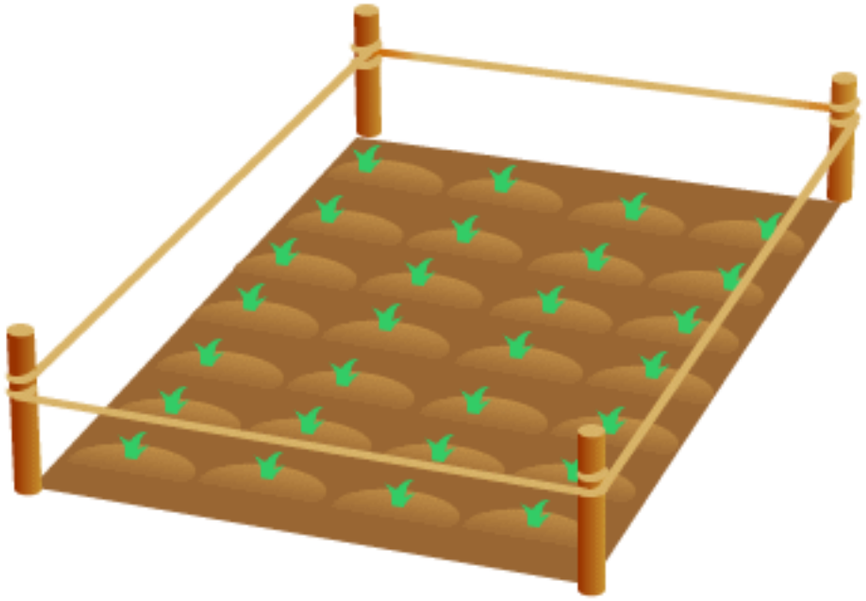

用一條繩子圍着一塊邊長 16 米的正方形耕地一周，最少需要繩子多少米？

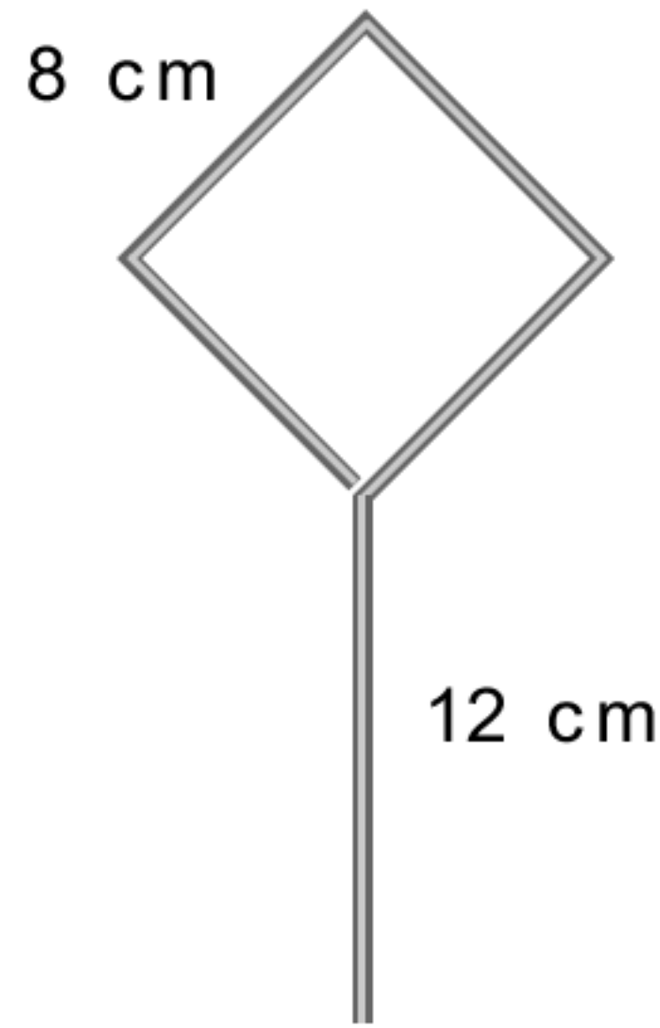

寶玲用幼鐵線屈折成圖中的形狀，它是在一個邊長 8 厘米的正方形加上一個長 12 厘米的柄子。
這條鐵線長多少厘米？

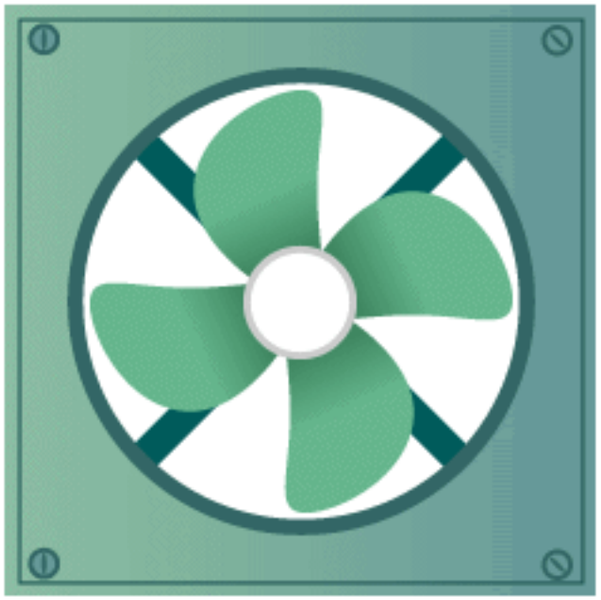

一個正方形抽氣扇的周界是 2 米，它的邊長是多少厘米？

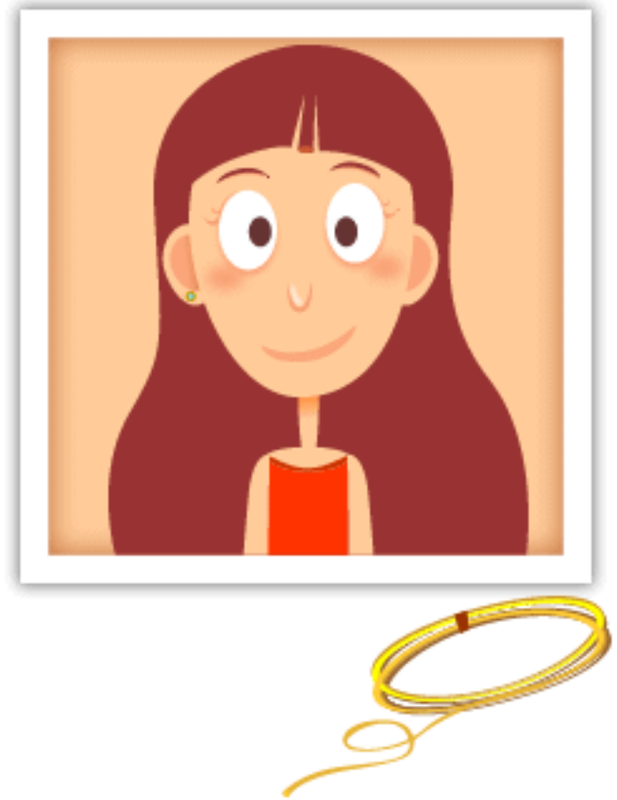

一條長 160 厘米的幼金線，剛好可以圍繞一張正方形相片 5 周。這張相片的邊長是多少厘米？